LONGUEUR	Séquence 2	Séance 4
CP	TRACE ÉCRITE	

	Quelle est la longueur de la bande de carton ?
	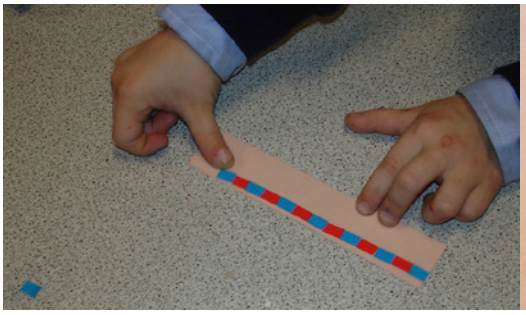 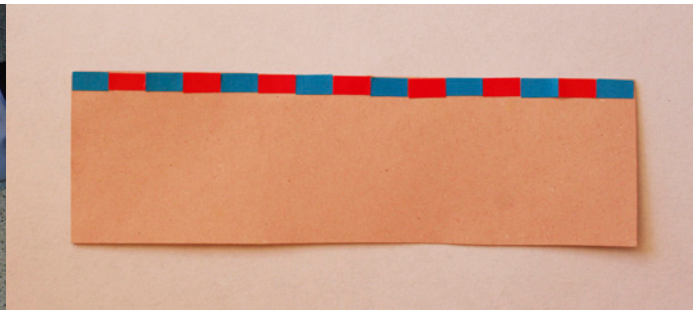
	La bande de carton mesure ……..

	Quelle est la paille la plus longue ?
	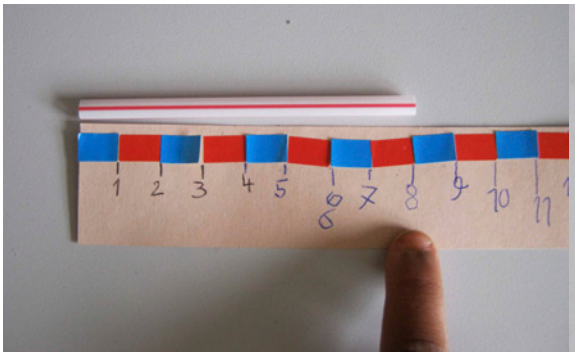 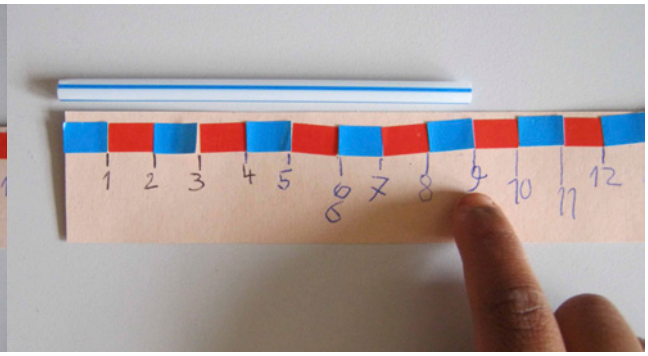 La paille rouge mesure …….. La paille bleue mesure ……..
	La paille ……..